Matemática

Ficha de Avaliação Diagnóstica

Nome: _____ Data: ___/___/___

Ficha de avaliação diagnóstica – Matemática – 1.º ano

1.

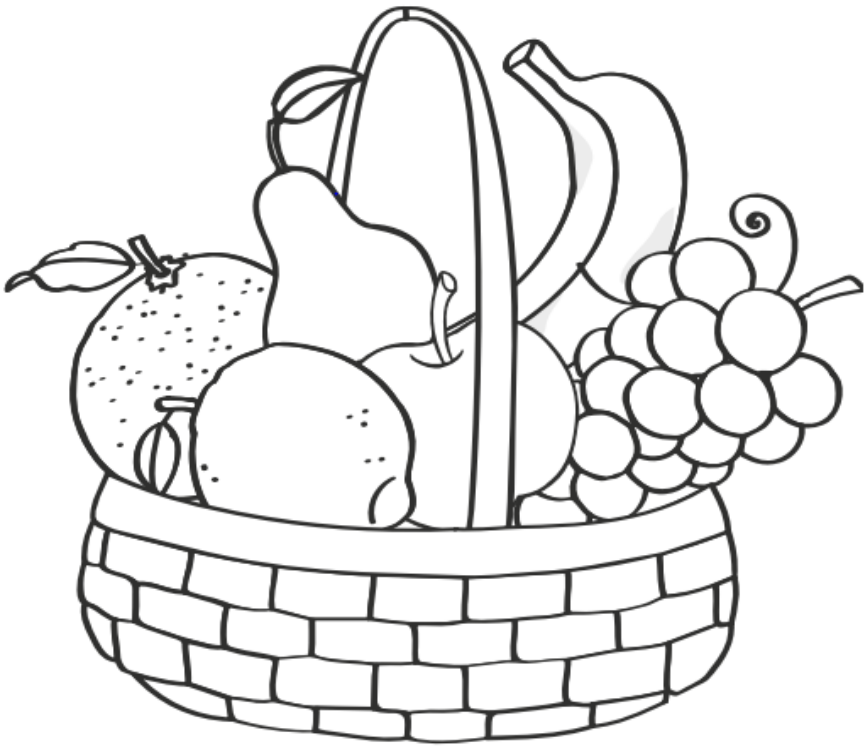

Pinta:

A banana de amarelo;

O limão de amarelo;

A laranja de cor de laranja;

A maçã de vermelho;

As uvas de roxo;

A pera de verde;

O cesto de castanho.

2.

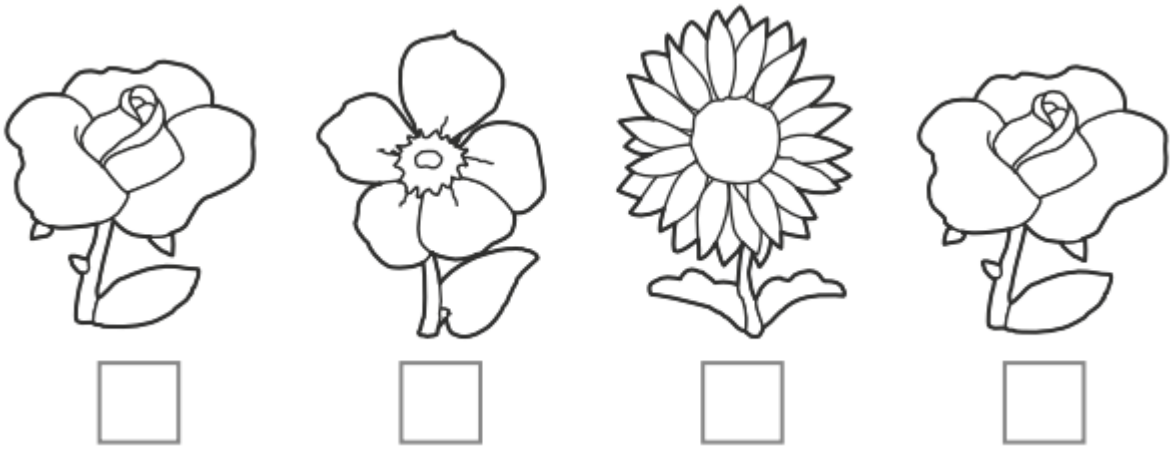

Assinala com **X** as flores **iguais** e pinta-as.

3.

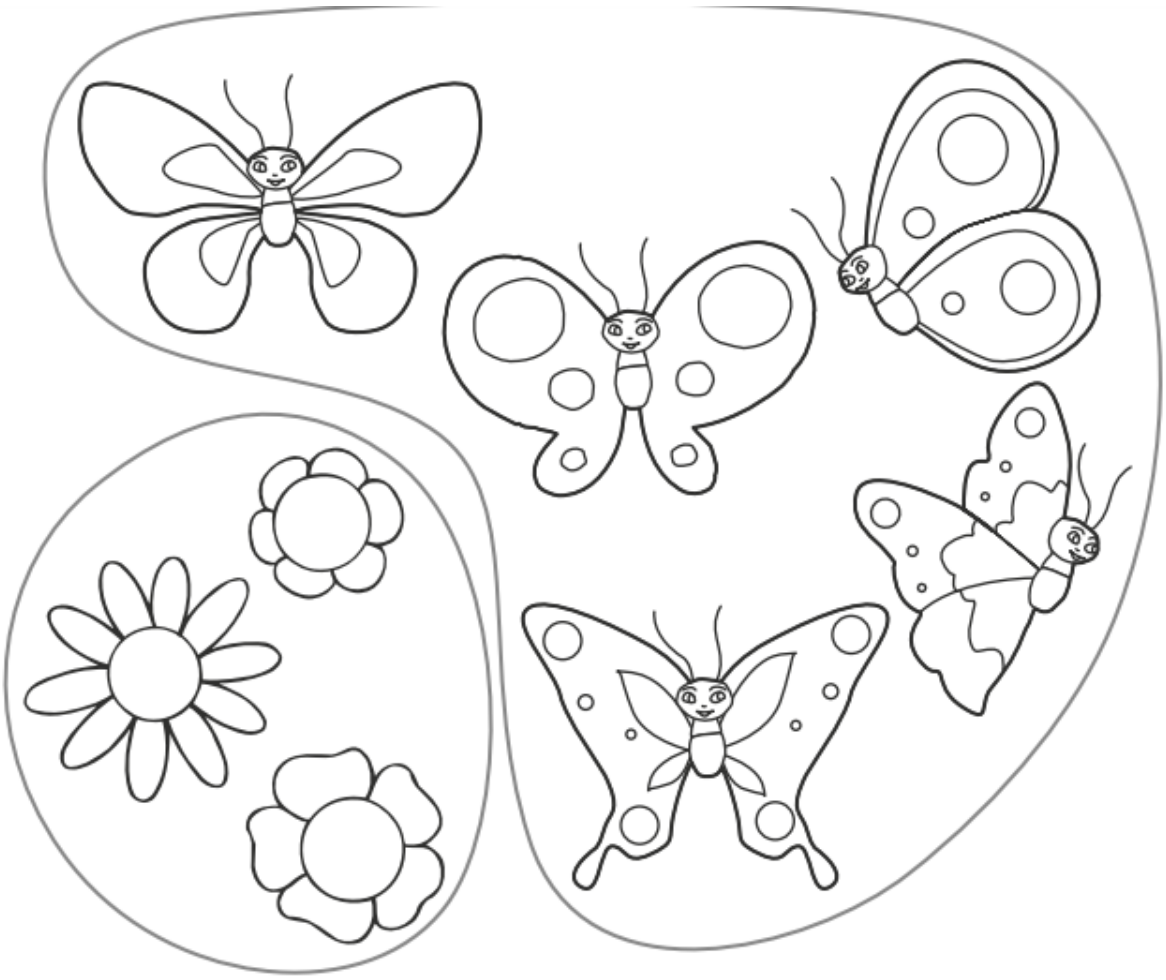

Pinta o conjunto que tem **mais** elementos.

4.

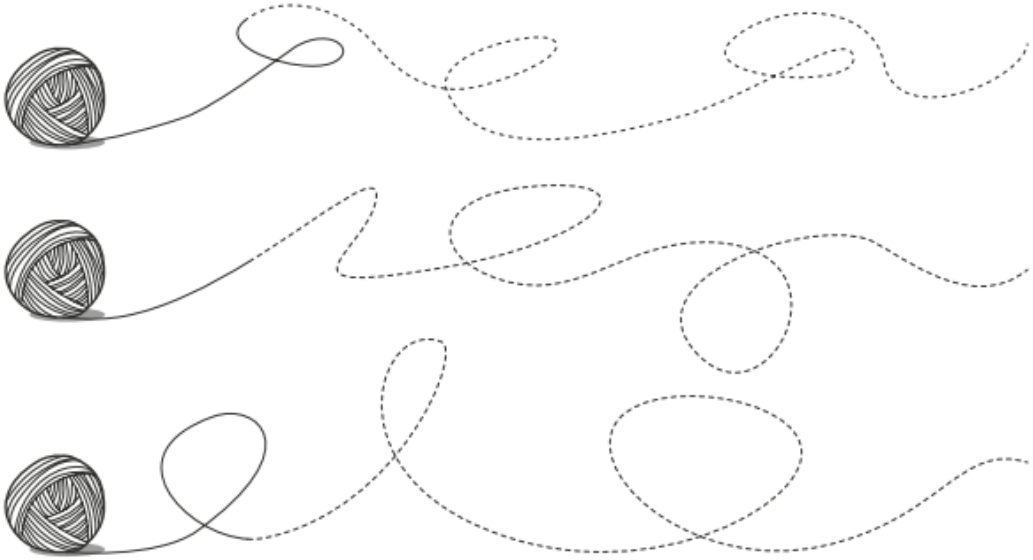

Cobre o fio de cada novelo com uma cor diferente.

   Pinta cada novelo com a cor dos fios.

5.

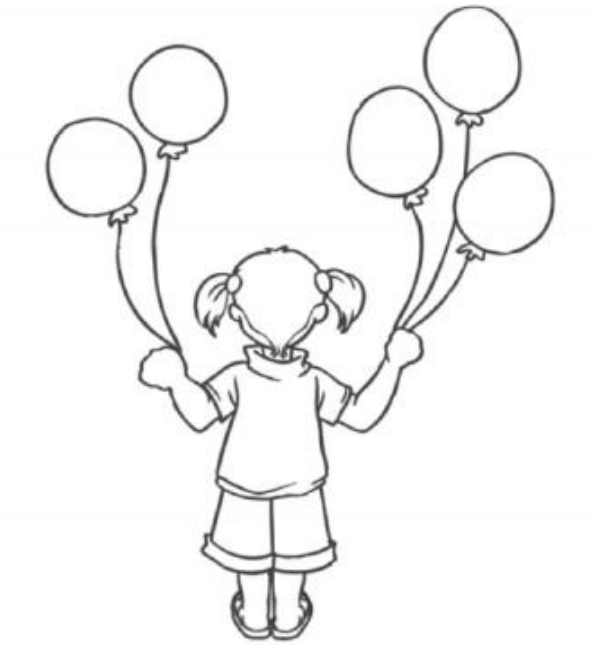

Pinta a menina e os balões que estão na mão **direita** da menina.

6.

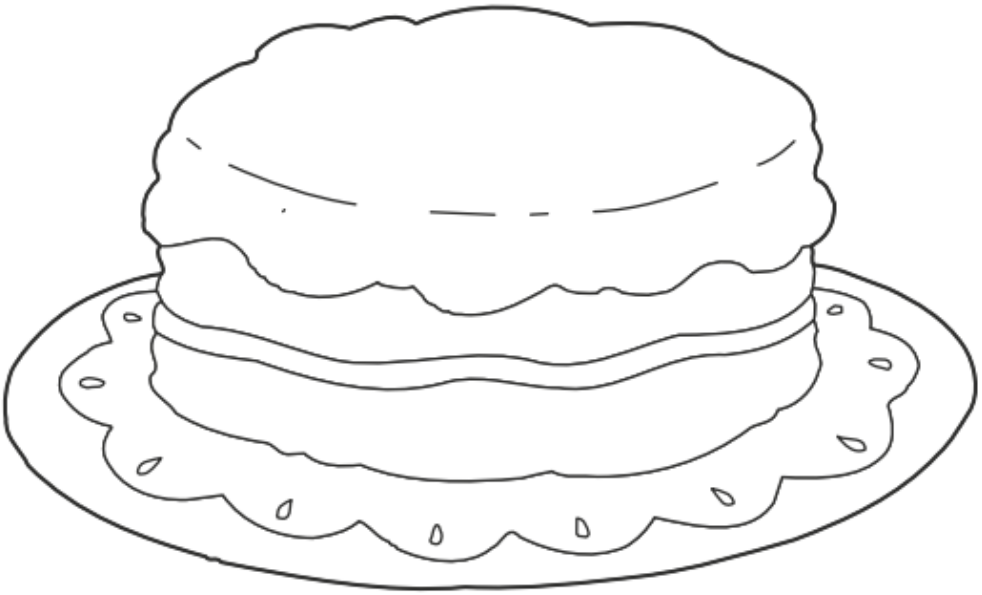

Quantos anos tens?

Pinta o bolo e as velas que se encontram no final da ficha, de acordo com a tua idade.

Depois, recorta as velas e cola-as no bolo.

7. Pinta as imagens e as figuras que se encontram no final da ficha, depois recorta as figuras e cola-as nos locais certos.

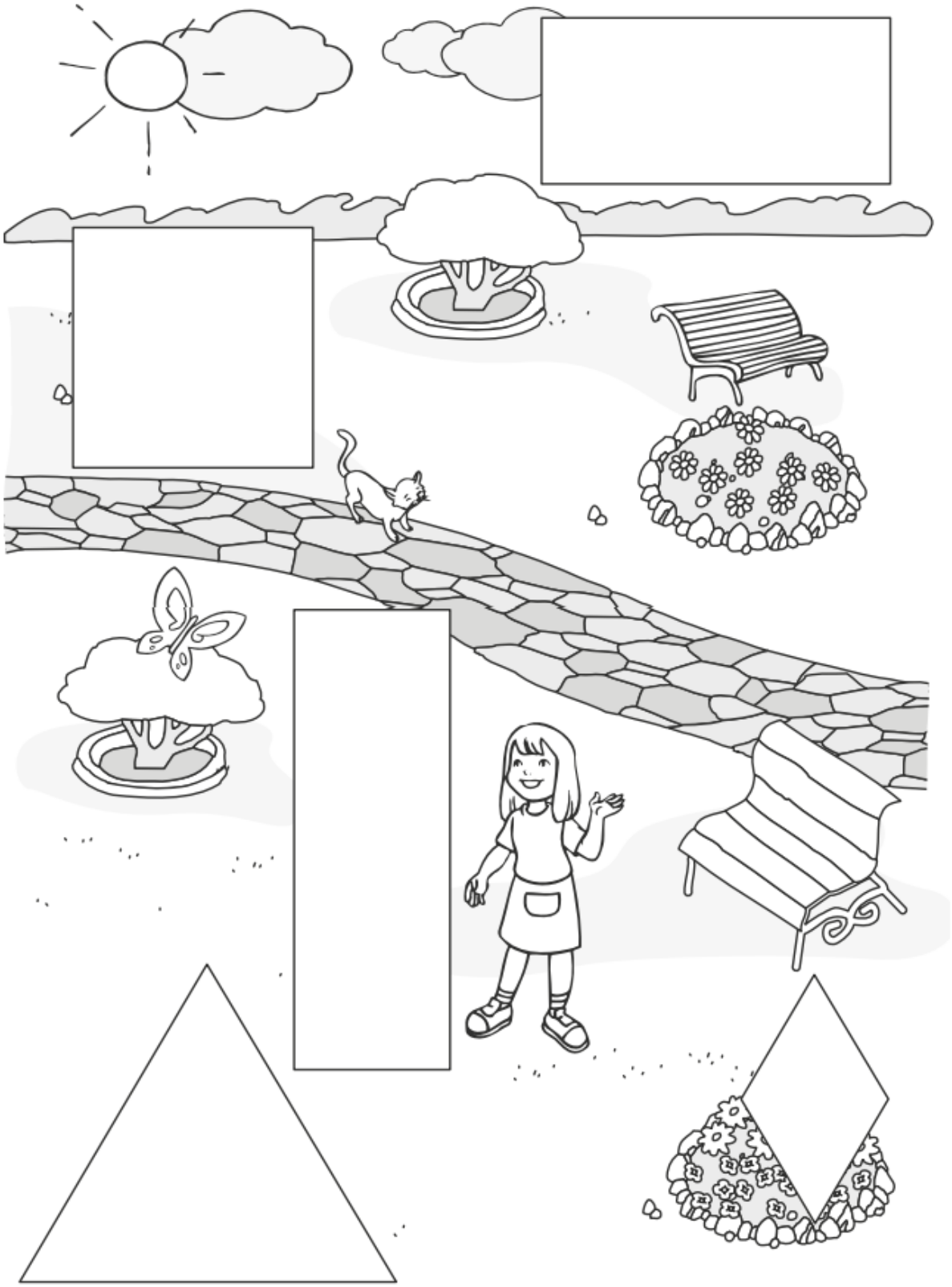

Imagens para o exercício 6.

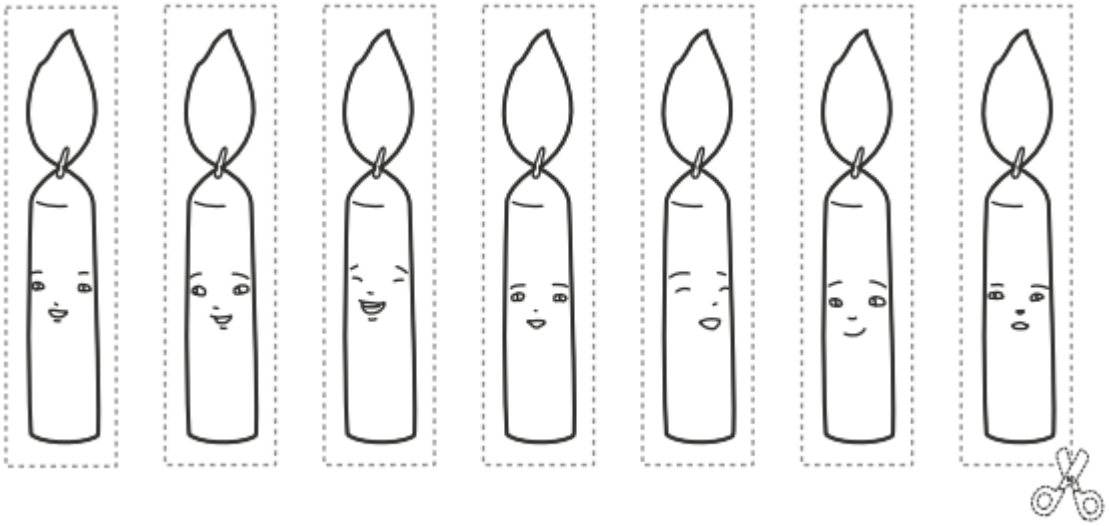

Imagens para o exercício 7.

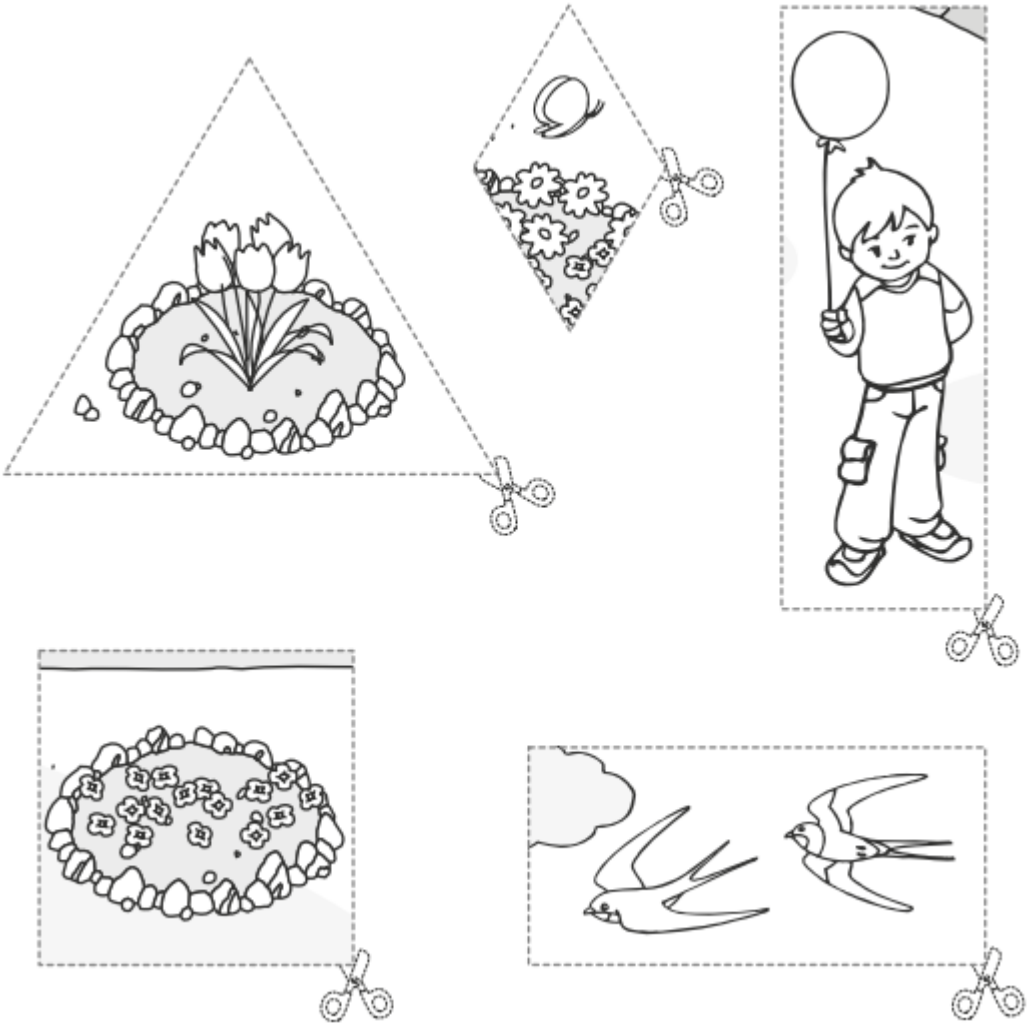